できたね！

5 を わけよう

がつ　　にち

なまえ

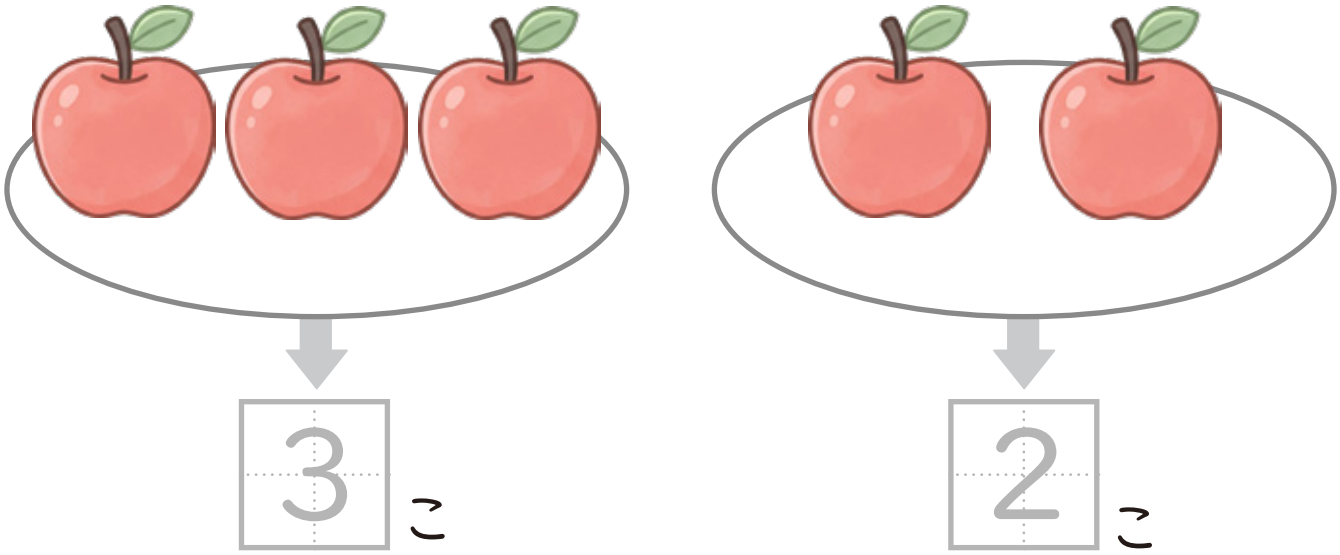

5 この りんごを ふたつの おさらに おいたよ。
それぞれのおさらに りんごは なんこずつ のっているかな？

ちいさくいっぽ。

できたね！

5 を わけよう

がつ　　にち

なまえ

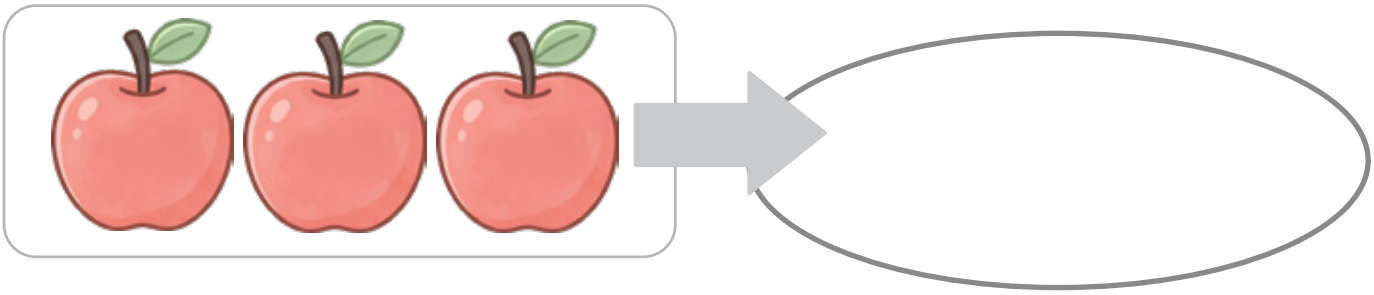

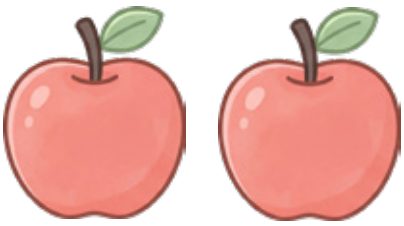

5 この りんごのうち、3 こ おさらに おいたよ。
のこりは なんこかな？

のこった りんごは 2 こ

ちいさくいっぽ。

できたね！

5 を わけよう

がつ　　にち

なまえ

5 この りんごを ふたつの おさらに おいたよ。
それぞれのおさらに りんごは なんこずつ のっているかな？

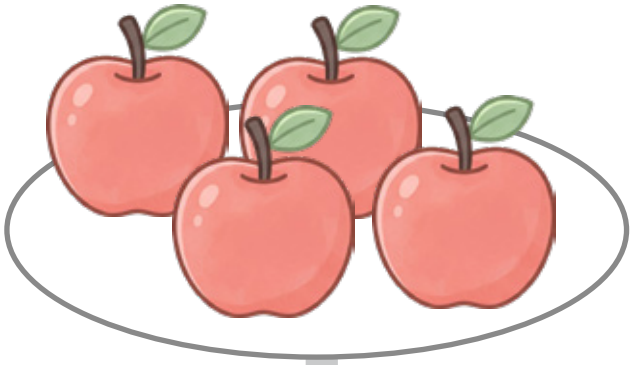

こ

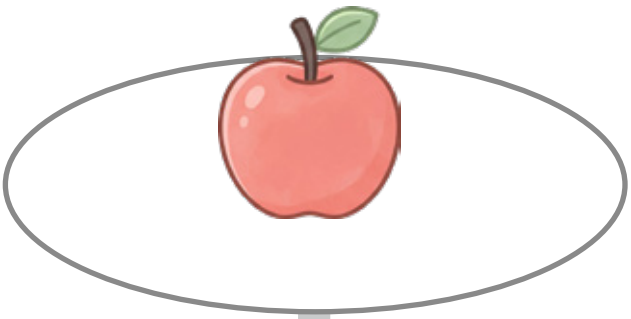

こ

ちいさくいっぽ。

できたね！

5 を わけよう

がつ　　にち

なまえ

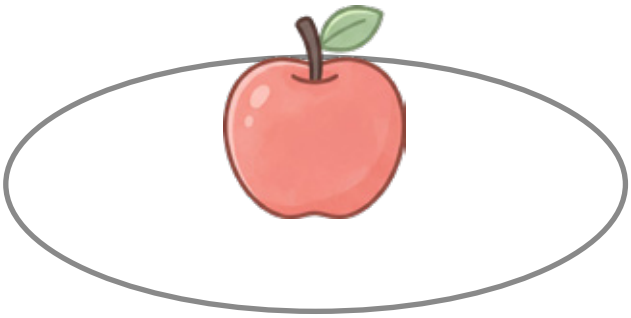

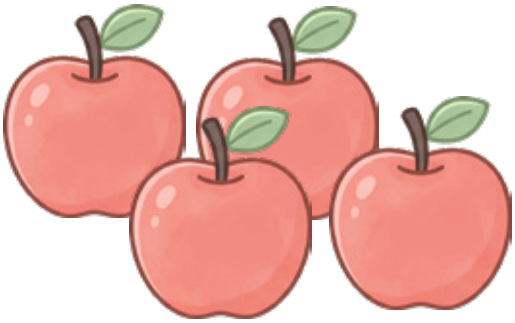

5 この りんごのうち、1 こ おさらに おいたよ。
のこりは なんこかな？

のこった りんごは　　こ

ちいさくいっぽ。

できたね！

5 を わけよう

がつ　にち　なまえ

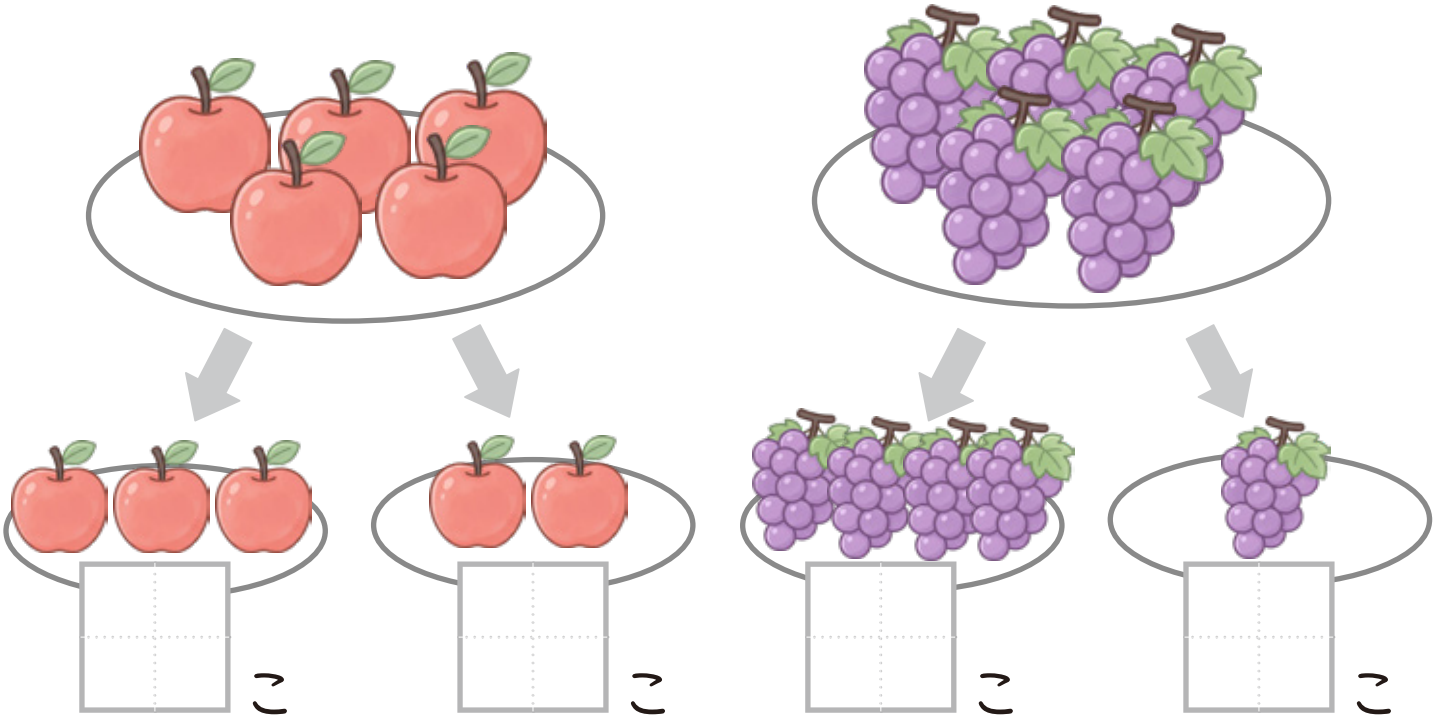

りんごと ぶどうが 5 こずつ あるよ。それぞれ 2 つの おさらに わけたとき、もう 1 まいの おさらに なんこ のせるか かんがえよう。

ちいさくいっぽ。

できたね！

5 を わけよう

がつ　にち　なまえ

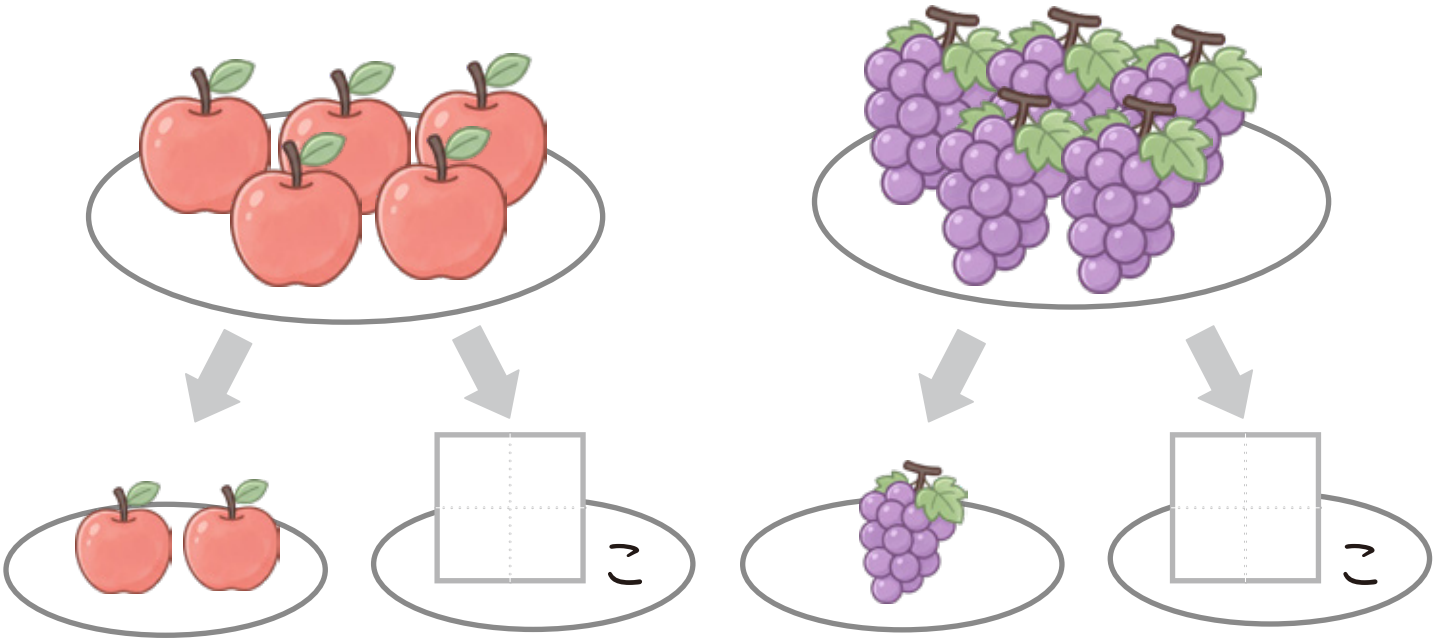

りんごと ぶどうが 5 こずつ あるよ。それぞれ 2 つの おさらに わけたとき、もう 1 まいの おさらに なんこ のせるか かんがえよう。

ちいさくいっぽ。

できたね！

5 を わけよう

がつ　にち　なまえ

5 この りんごを ふたつの おさらに おいたよ。
それぞれのおさらに りんごは なんこずつ のっているかな？

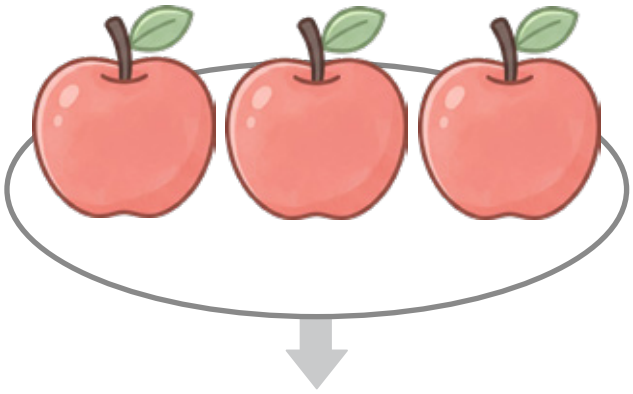

3 こ

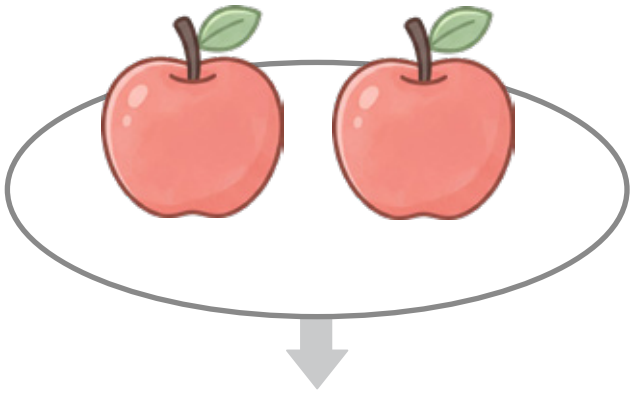

2 こ

ちいさくいっぽ。

できたね！

5 を わけよう

がつ　にち　なまえ

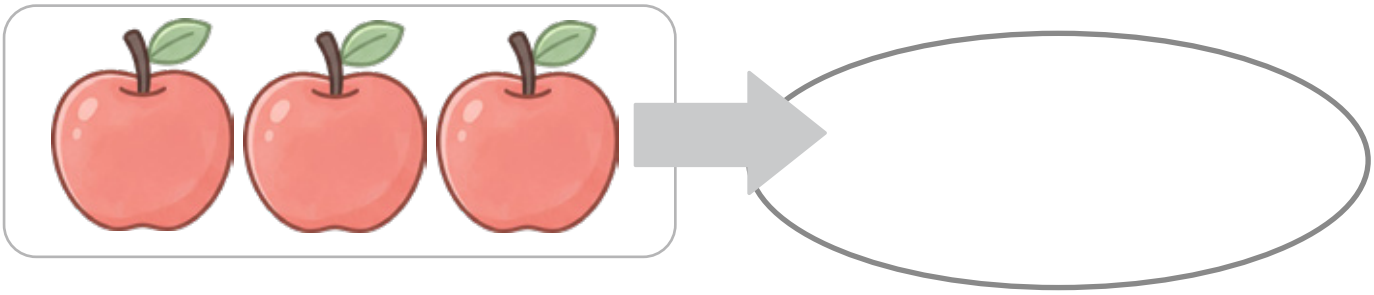

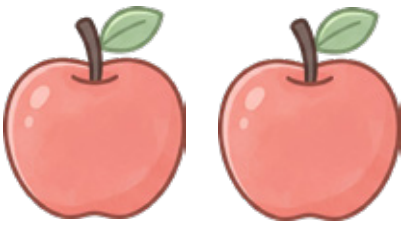

5 この りんごのうち、3 こ おさらに おいたよ。
のこりは なんこかな？

のこった りんごは 2 こ

ちいさくいっぽ。

できたね！

5 を わけよう

がつ　にち　なまえ

5 この りんごを ふたつの おさらに おいたよ。
それぞれのおさらに りんごは なんこずつ のっているかな？

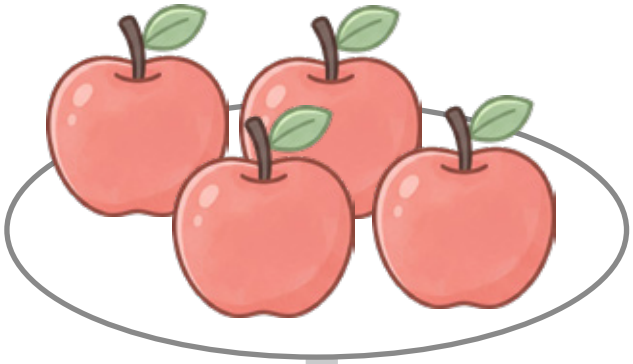

4 こ

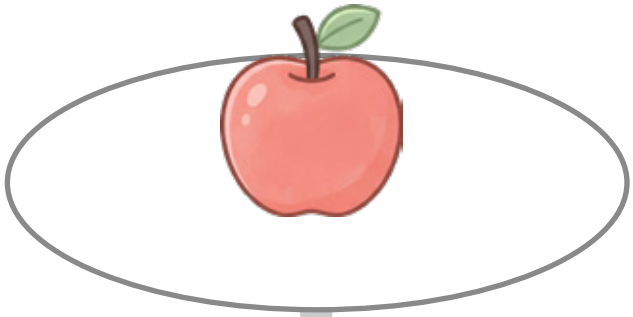

1 こ

ちいさくいっぽ。

できたね！

5 を わけよう

がつ　にち　なまえ

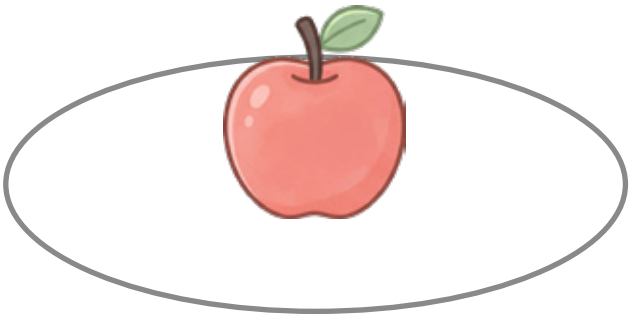

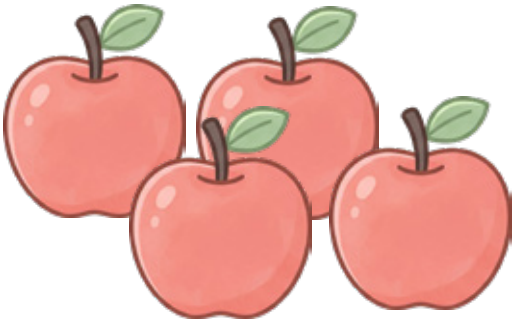

5 この りんごのうち、1 こ おさらに おいたよ。
のこりは なんこかな？

のこった りんごは 4 こ

ちいさくいっぽ。

できたね！

5 を わけよう

がつ　にち　なまえ

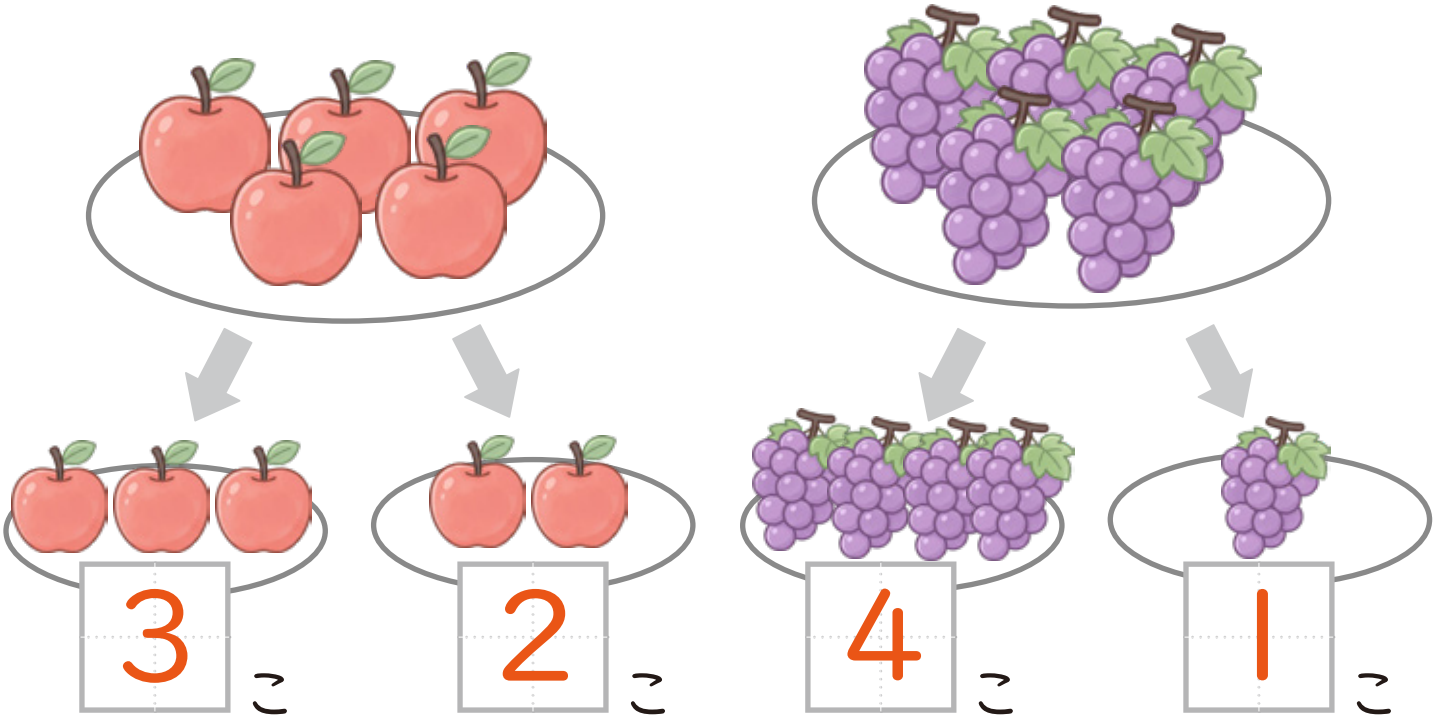

りんごと ぶどうが 5 こずつ あるよ。それぞれ 2 つの おさらに わけた とき、もう 1 まいの おさらに なんこ のせるか かんがえよう。

ちいさくいっぽ。

できたね！

5 を わけよう

がつ　にち　なまえ

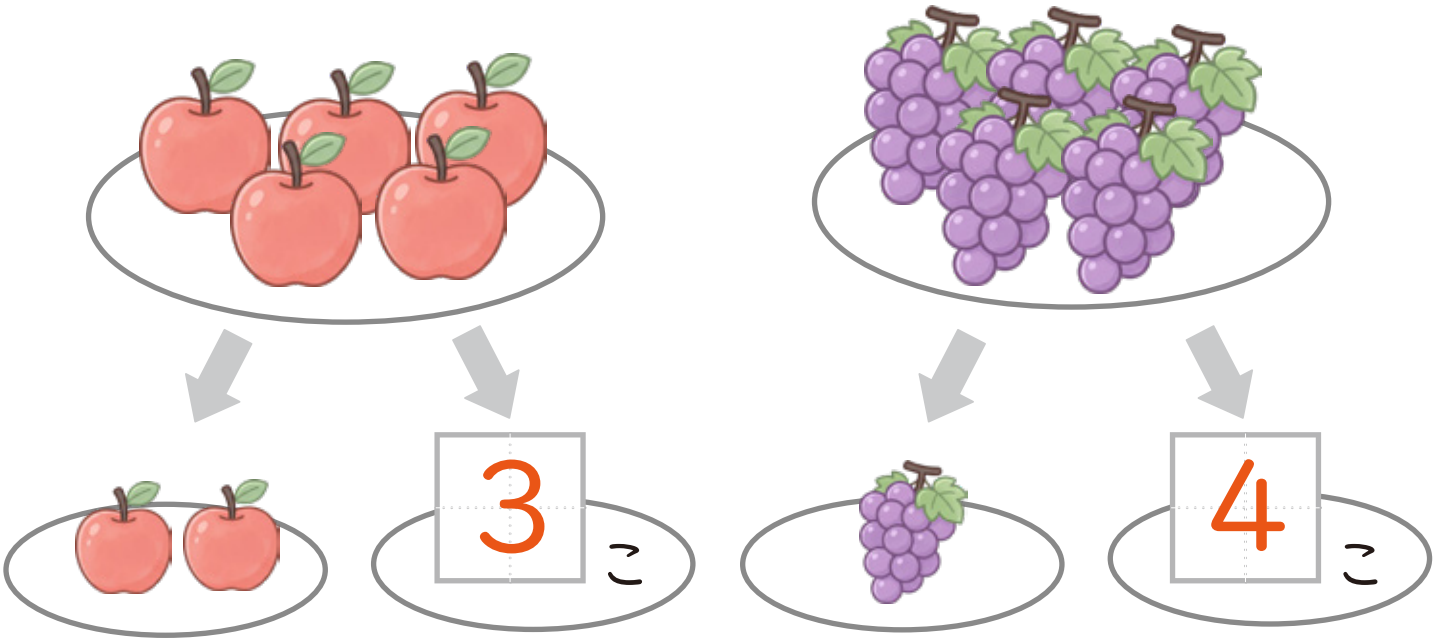

りんごと ぶどうが 5 こずつ あるよ。それぞれ 2 つの おさらに わけた とき、もう 1 まいの おさらに なんこ のせるか かんがえよう。

ちいさくいっぽ。